Aufgabe 1: Elektrische Leitfähigkeit in zwei Dimensionen (10 Punkte)

Schreibe zur Erkennung deiner Handschrift in diese Tabelle die Ziffern 0 bis 9

0	1	2	3	4	5	6	7	8	9

Teil A. Vier-Punkt-Messungen (4PP) (1,2 Punkte)

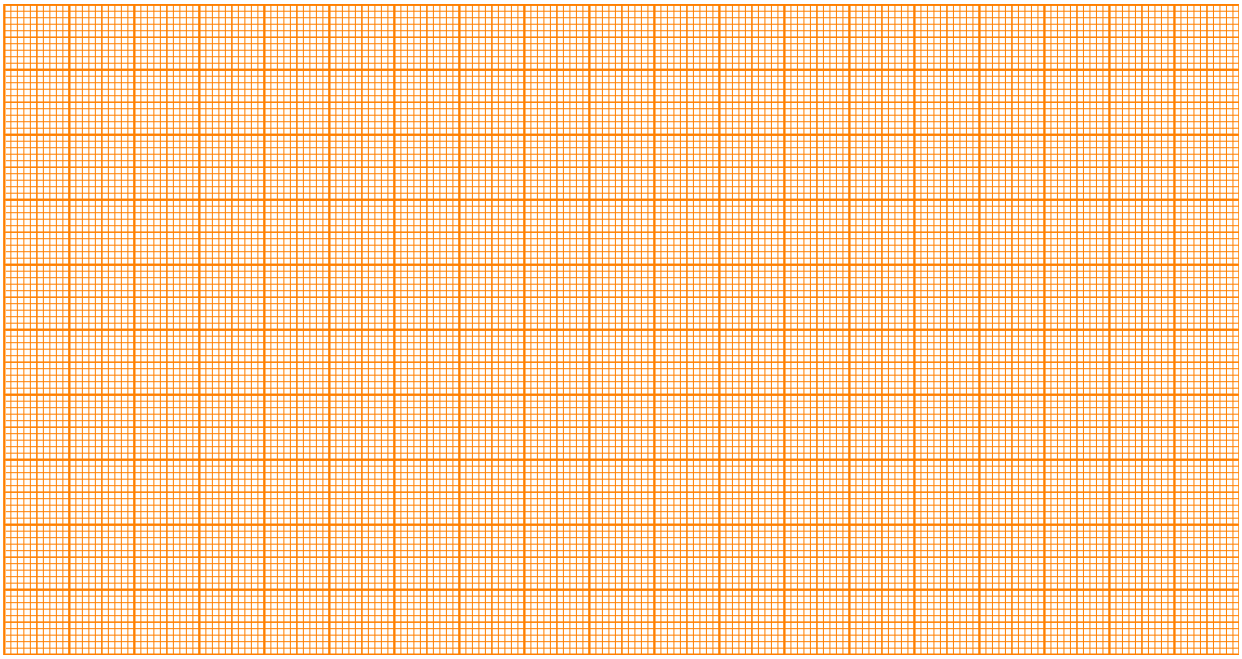

Graph A.1: I über U

A.1 (0.6 pt)

$s =$

I	U	I	U

Zeichne Deine Daten in **Graph A.1**.

A.2 (0.2 pt)

$R =$

A.3 (0.4 pt)

$\Delta R =$

Teil B. Flächenwiderstand (0,3 Punkte)

B.1 (0.3 pt)

$\rho_\square \equiv \rho_\infty =$

Teil C. Messungen für unterschiedliche Probenabmessungen (3,2 Punkte)

C.1 (3 pt)

$s =$

$\rho_\infty =$

Die leeren Spalten können für Zwischenergebnisse benutzt werden.

w/s						$f(w/s)$

C.2 (0.2 pt)
Verwende Tabelle **C.1** für Deine Ergebnisse.

Teil D. Geometrischer Korrekturfaktor (1,9 Punkte)

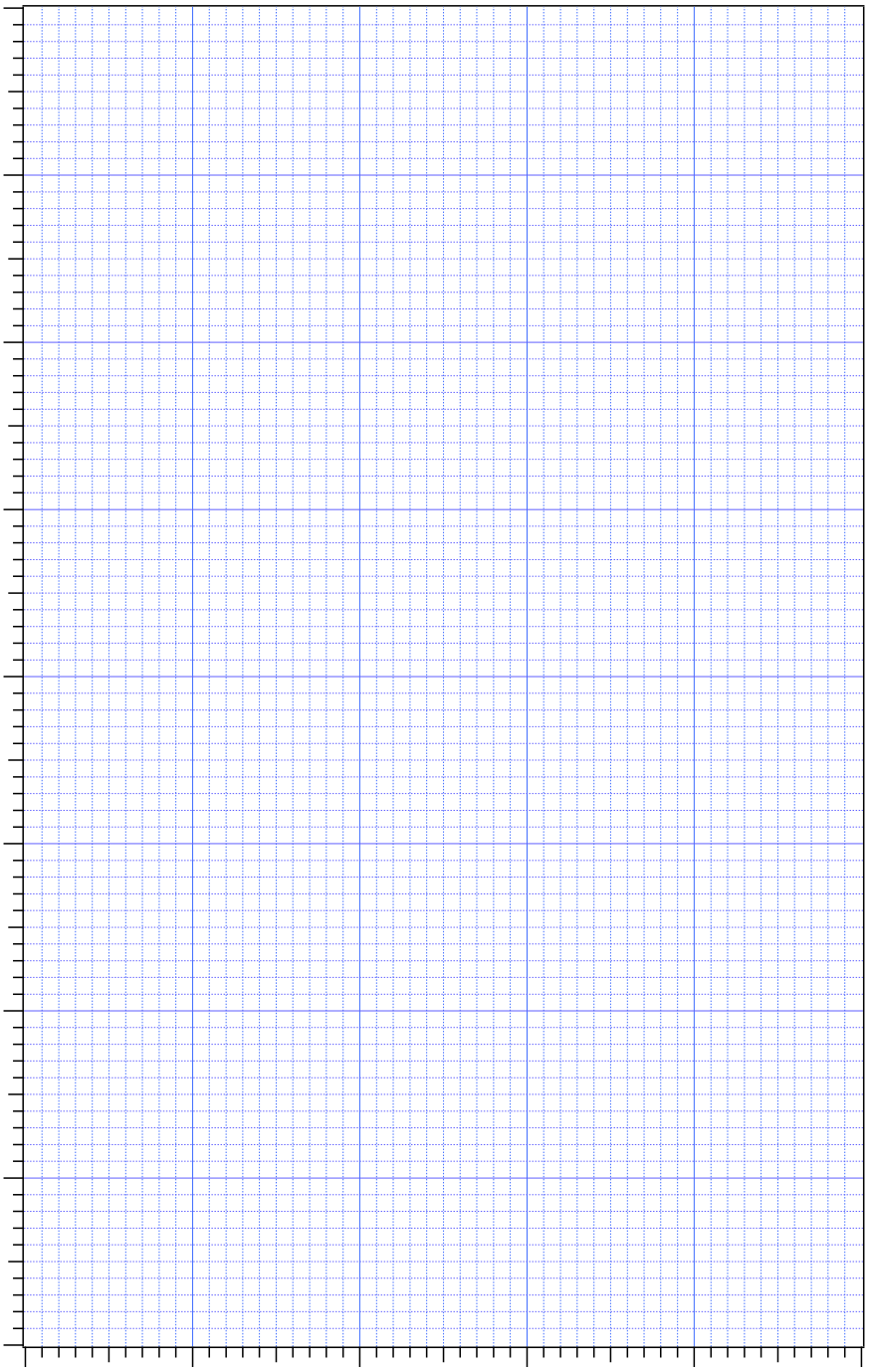

Graph D.1a: lineare Skalierung:

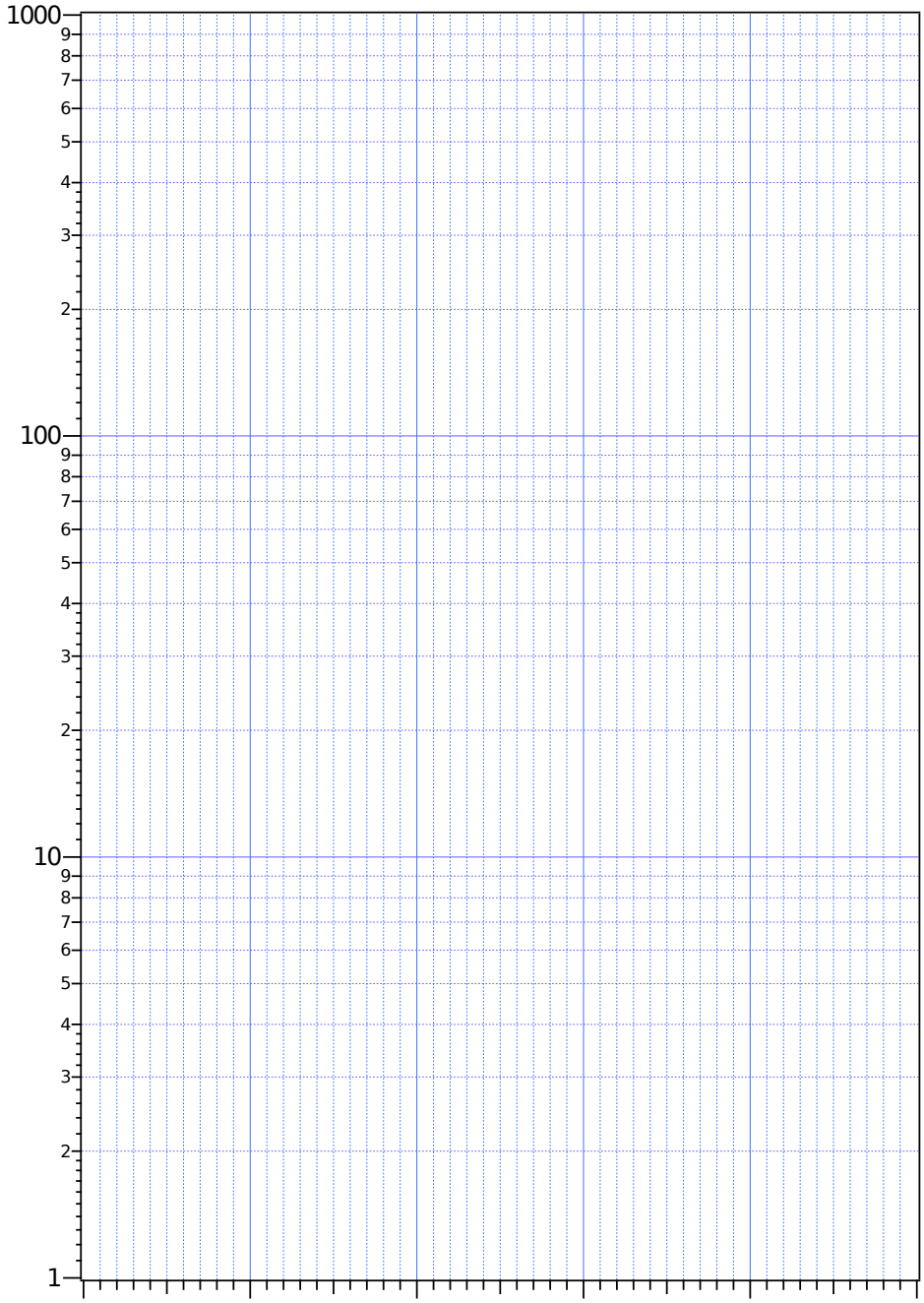

Graph D.1b: halb-logarithmische Skalierung:

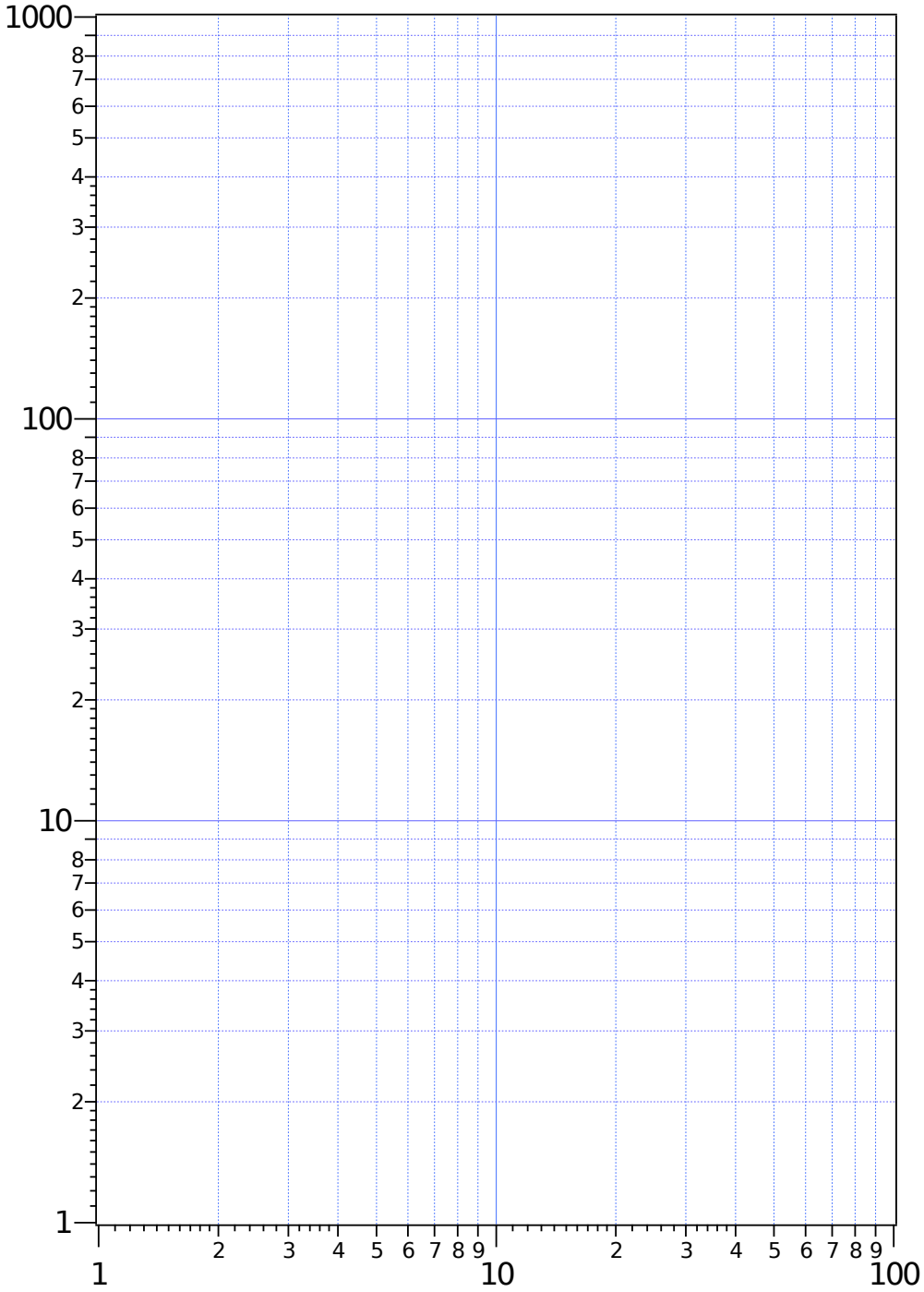

Graph D.1c: doppelt-logarithmische Skalierung:

D.1 (1.0 pt)
Zeichne Deine Daten auf geeignetem Papier (linear **Graph D.1a**, semi-logarithmisch **Graph D.1b**, oder doppelt logarithmisch **Graph D.1c**) auf eine der folgenden Seiten.

D.2 (0.9 pt)

$a =$

$b =$

Teil E. Der Siliziumwafer und die van der Pauw-Methode (3,4 Punkte)

Trage die Nummer Deines Wafers hier ein:

E.1 (0.4 pt)

I	U	I	U

E.2 (0.4 pt)

Graph E.2: I über U

$R_{4PP} =$

E.3 (0.2 pt)

$w =$ $\rightarrow w/s =$ $f(w/s) =$

E.4 (0.1 pt)

$\rho_{\square}$

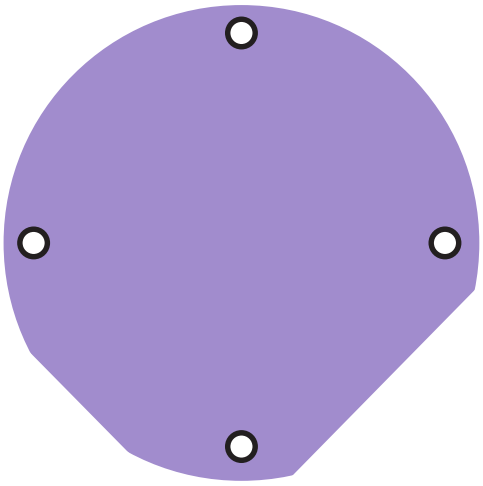

E.5 (0.6 pt)

Skizze (Orientierung des Stromes):

I	U

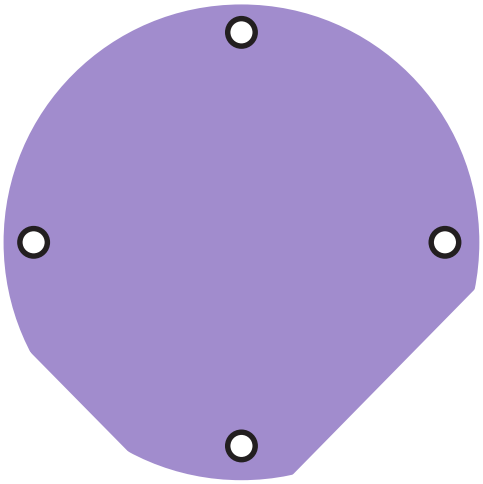

E.6 (0.6 pt)

Skizze (Orientierung des Stromes):

I	U

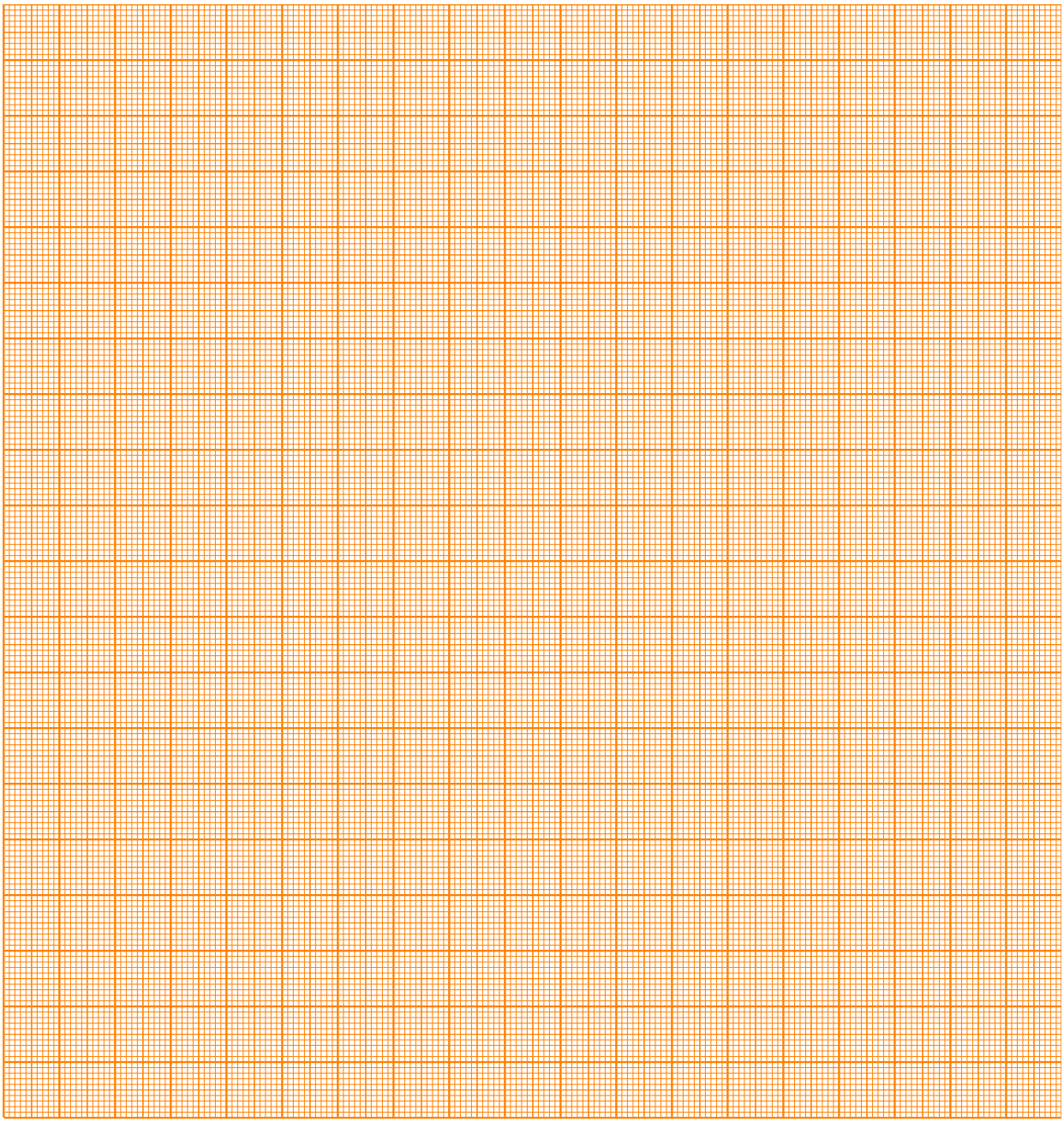

Graph E.7: I über U

E.7 (0.5 pt)

$\langle R \rangle =$

E.8 (0.4 pt)
Rechnung:

$\rho_{\square} =$

E.9 (0.1 pt)

$\frac{\Delta\rho_{\square}}{\rho_{\square}} =$ $=$ $\%$

E.10 (0.1 pt)

spezifischer Widerstand der Chromschicht $\rho =$