Problème 1 : Conductivité électrique à deux dimensions (10 points)

Recopier les nombres de 0 à 9 dans la table suivante :

0	**1**	**2**	**3**	**4**	**5**	**6**	**7**	**8**	**9**

Partie A. Mesure quatre-points (4PP) (1,2 point)

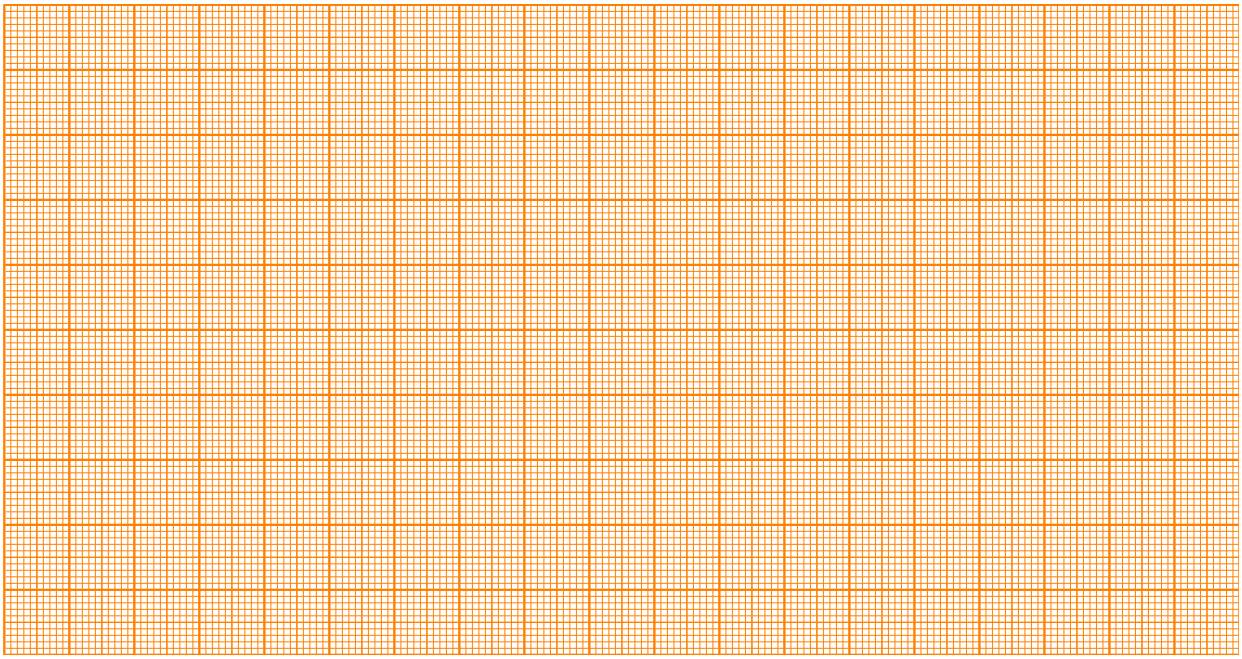

Graphe A.1 : I en fonction de V

A.1 (0.6 pt)

$s =$

I	V	I	V

Tracer votre courbe dans **Graphe A.1**.

A.2 (0.2 pt)

$R =$

A.3 (0.4 pt)

$\Delta R =$

Partie B. Résistivité surfacique (0,3 point)

B.1 (0.3 pt)

$\rho_{\square} \simeq \rho_{\infty} =$

Partie C. Mesures pour des échantillons de différentes tailles (3,2 points)

C.1 (3 pt)

$s =$

$\rho_\infty =$

Les colonnes vides peuvent être utilisées pour des résultats intermédiaires.

w/s						R

C.2 (0.2 pt)
Utilisez la Table **C.1** pour vos résultats

Partie D. Facteur de correction géométrique (1,9 point)

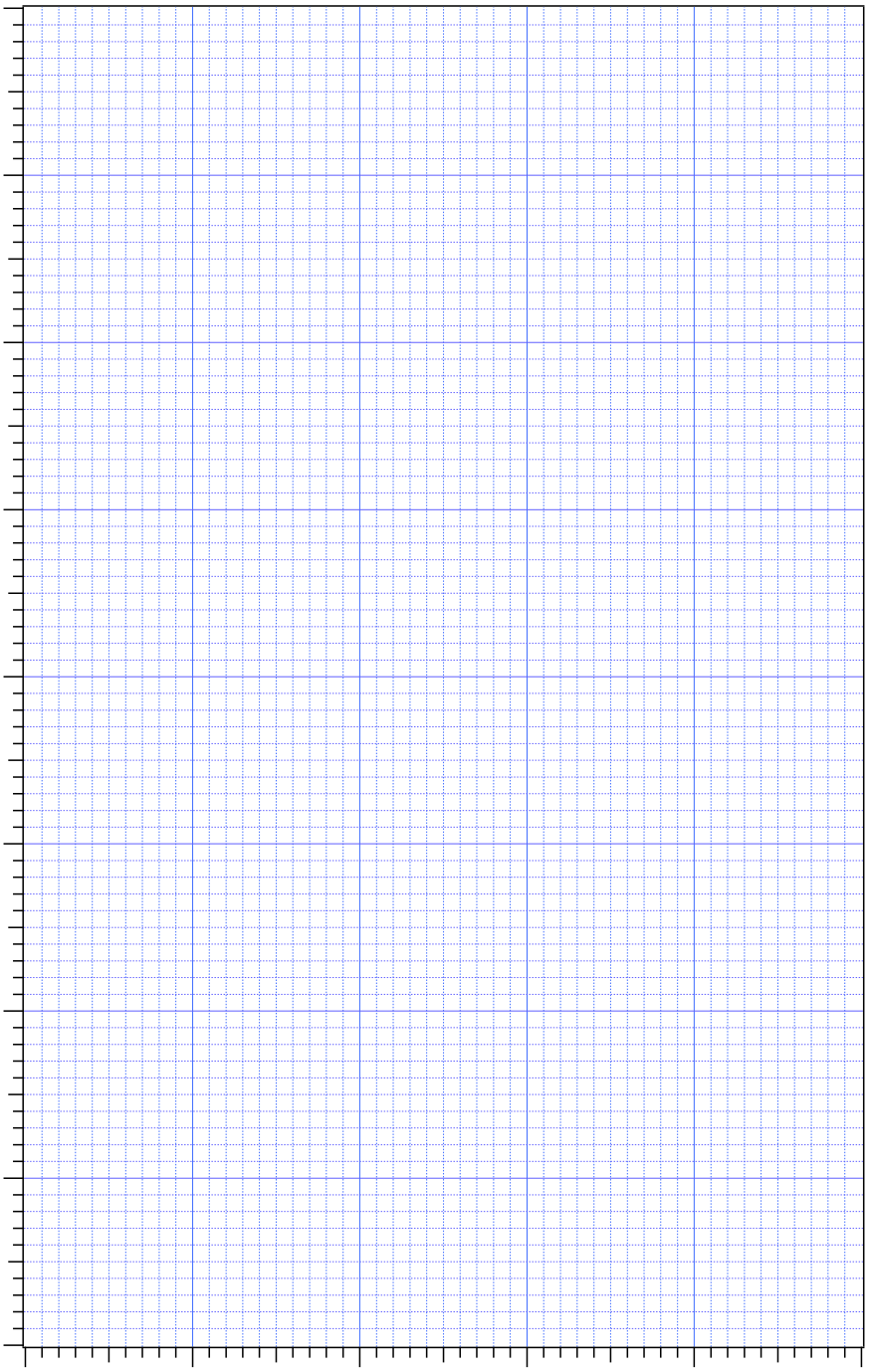

Graphe D.1a : Papier millimétré :

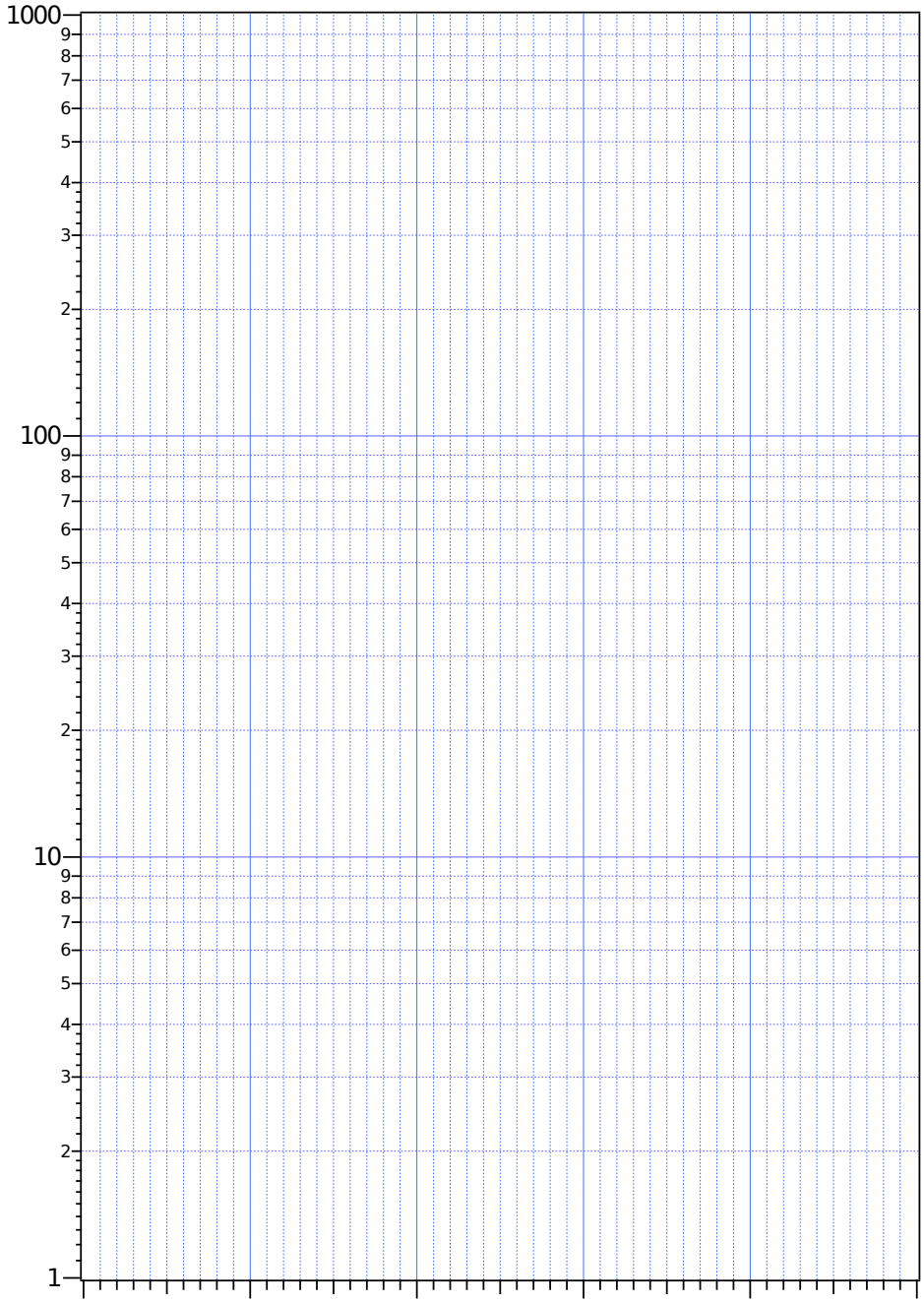

Graphe D.1b : Papier semi-log :

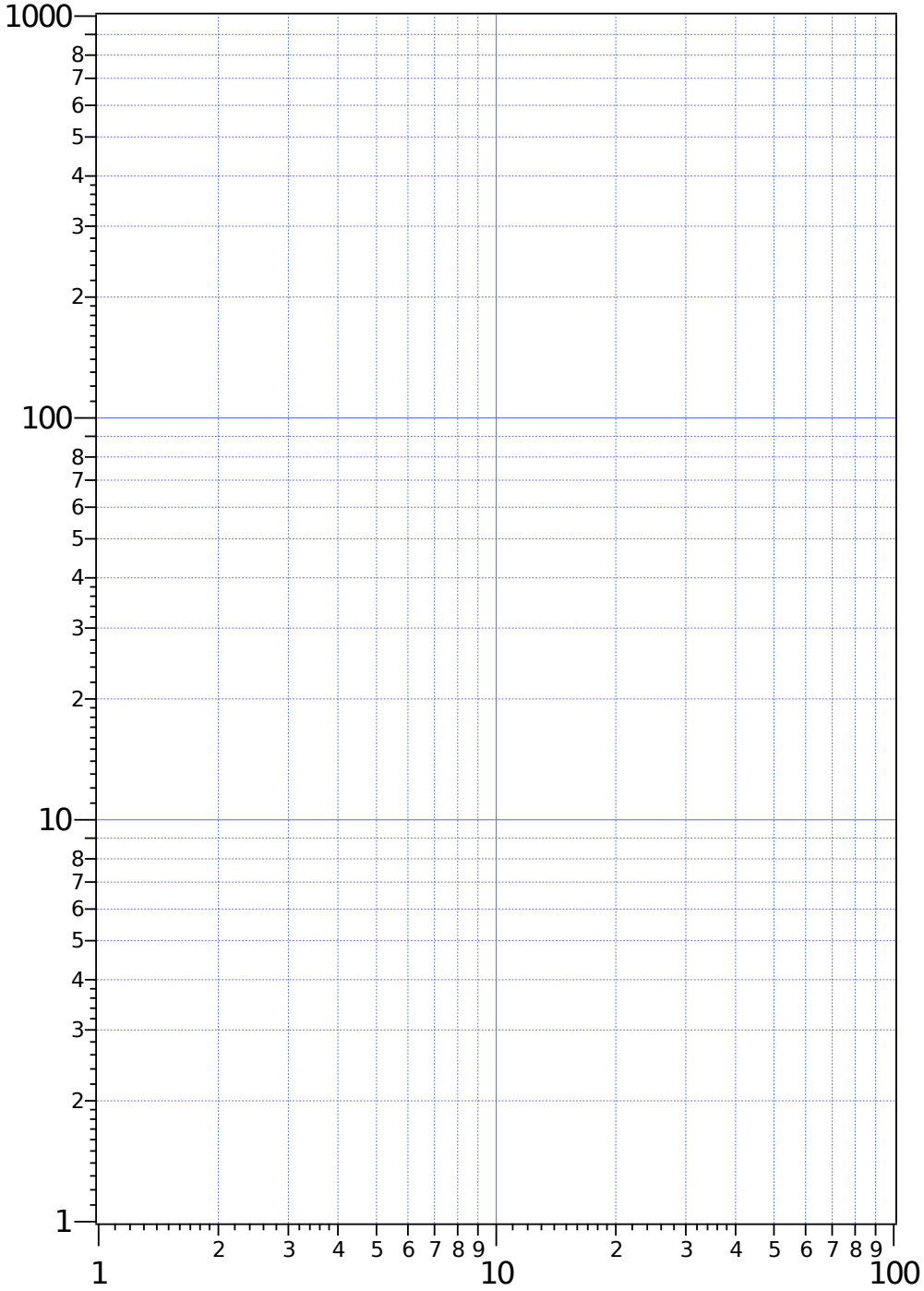

Graphe D.1c : Papier log-log :

D.1 (1.0 pt)
Tracez votre courbe en utilisant le papier le plus approprié : millimétré (Graphe **D.1a**), semi-logarithmique (**D.1b**) **ou log-log** (**D.1c**) dans les pages suivantes.

D.2 (0.9 pt)

$a =$

$b =$

Partie E. Plaque de silicium et méthode de van der Pauw (3,4 points)

Indiquez le numéro de votre plaque ici :

E.1 (0.4 pt)

I	V	I	V

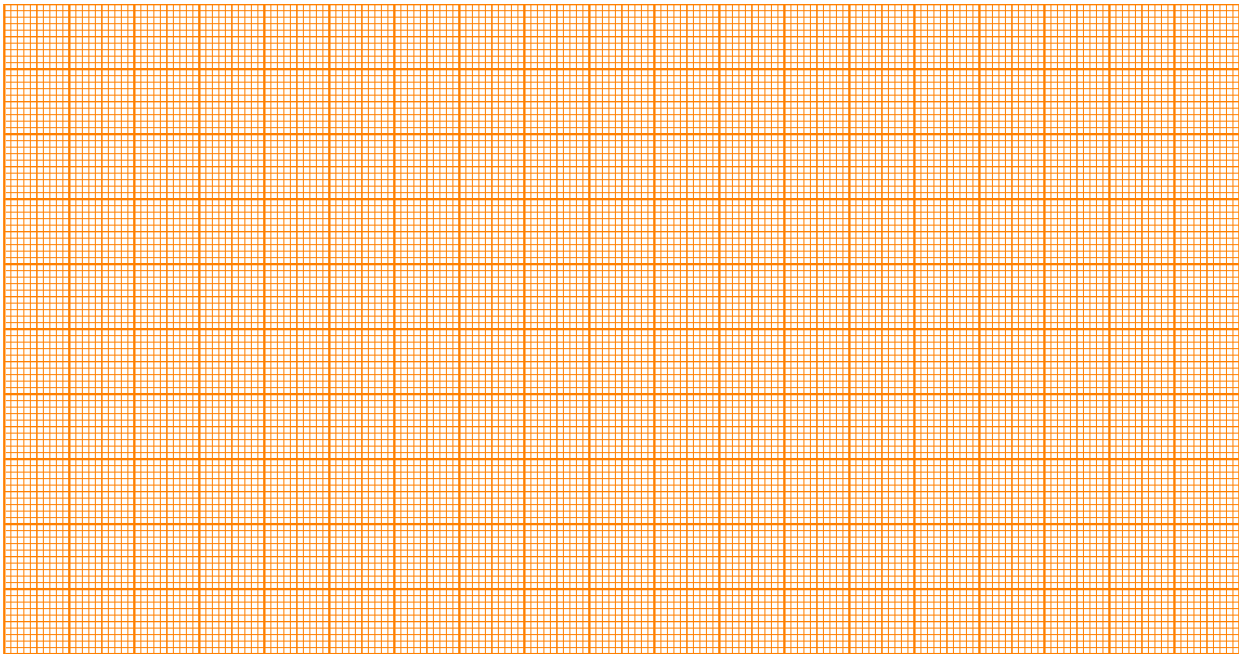

Graphe E.2 : I en fonction de V

E.2 (0.4 pt)

$R_{4PP} =$

E.3 (0.2 pt)

$w =$ $\Longrightarrow$ $w/s =$ $f(w/s) =$

E.4 (0.1 pt)

$\rho_{\square}(\mathrm{4PP})$

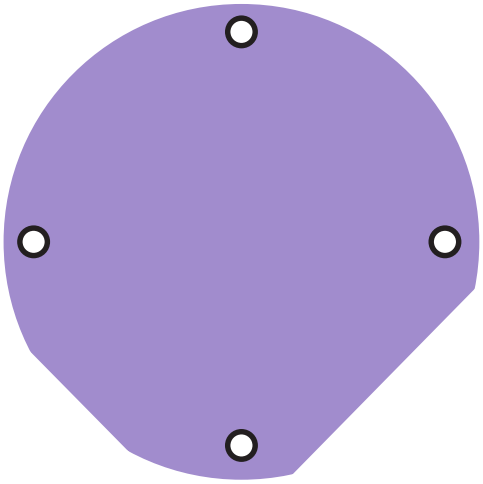

E.5 (0.6 pt)

Schéma (sens du courant) :

I	V

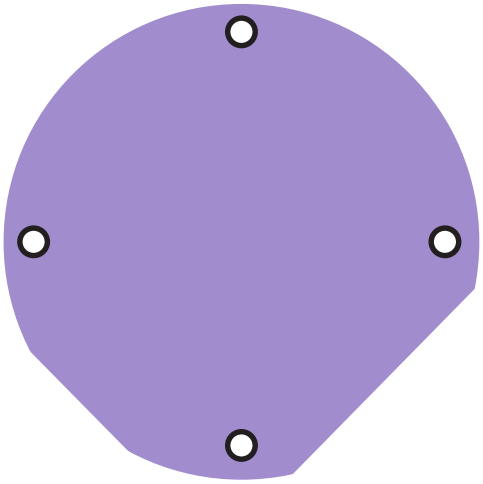

E.6 (0.6 pt)

E.7 (0.5 pt)

E.8 (0.4 pt)

E.9 (0.1 pt)

E.10 (0.1 pt)