問題 1: 2 次元における電気伝導度 (10 点)

次の表に 0 から 9 までの数字を書き込みなさい。

0	1	2	3	4	5	6	7	8	9

Part A. 四端子測定法 (4PP) (1.2 点)

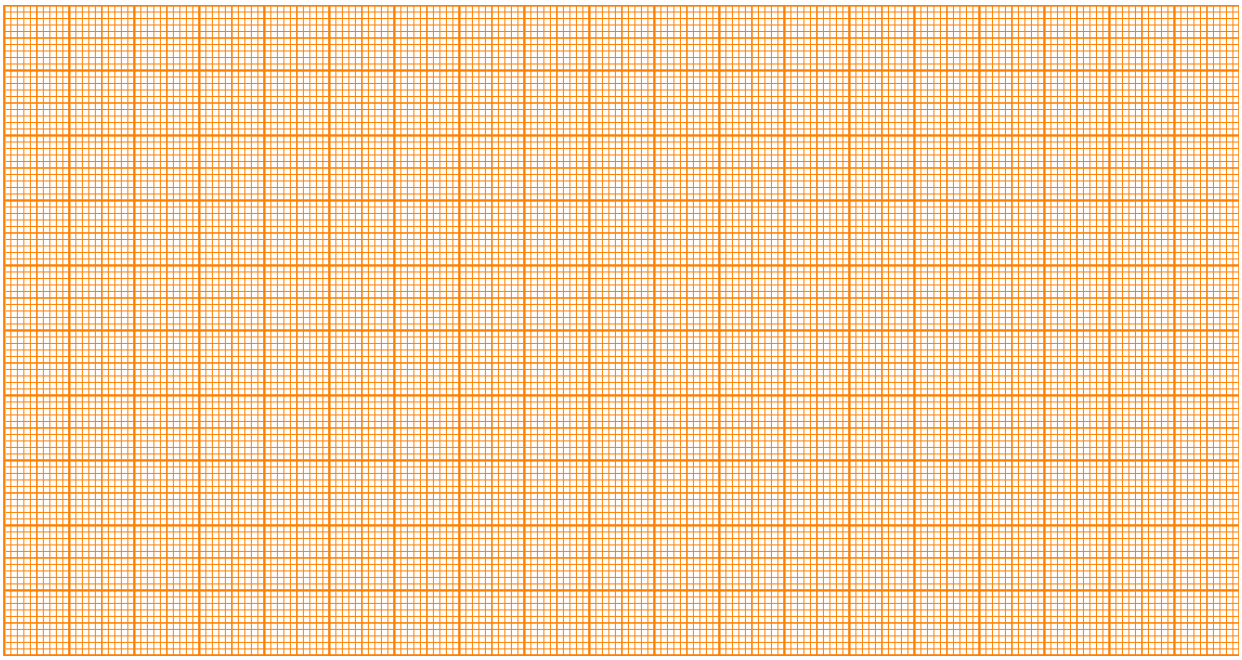

A.1 (0.6 pt)

$s =$

I	V	I	V

データを **グラフ A.1**. にプロットしなさい

グラフ A.1: I vs. V

A.2 (0.2 pt)

$R =$

A.3 (0.4 pt)

$\Delta R =$

Part B. 面抵抗率 (0.3 点)

B.1 (0.3 pt)

$\rho_{\square} \equiv \rho_{\infty} =$

Part C. 異なる試料サイズでの測定 (3.2 points)

C.1 (3 pt)

$s =$

$\rho_\infty =$

空いている列は途中計算に用いてよい。

w/s						$f(w/s)$

C.2 (0.2 pt)
C.1 の表に結果を記入せよ。

Part D. 形状補正係数 (1.9 points)

D.1 (1.0 pt)
データを、後のページにある方眼 (**グラフ D.1a**)、片対数 (**グラフ D.1b**)、両対数 (**グラフ D.1c**) のうち最も適切なグラフ用紙にプロットしなさい。

D.2 (0.9 pt)

$a =$

$b =$

グラフ D.1a: 方眼目盛:

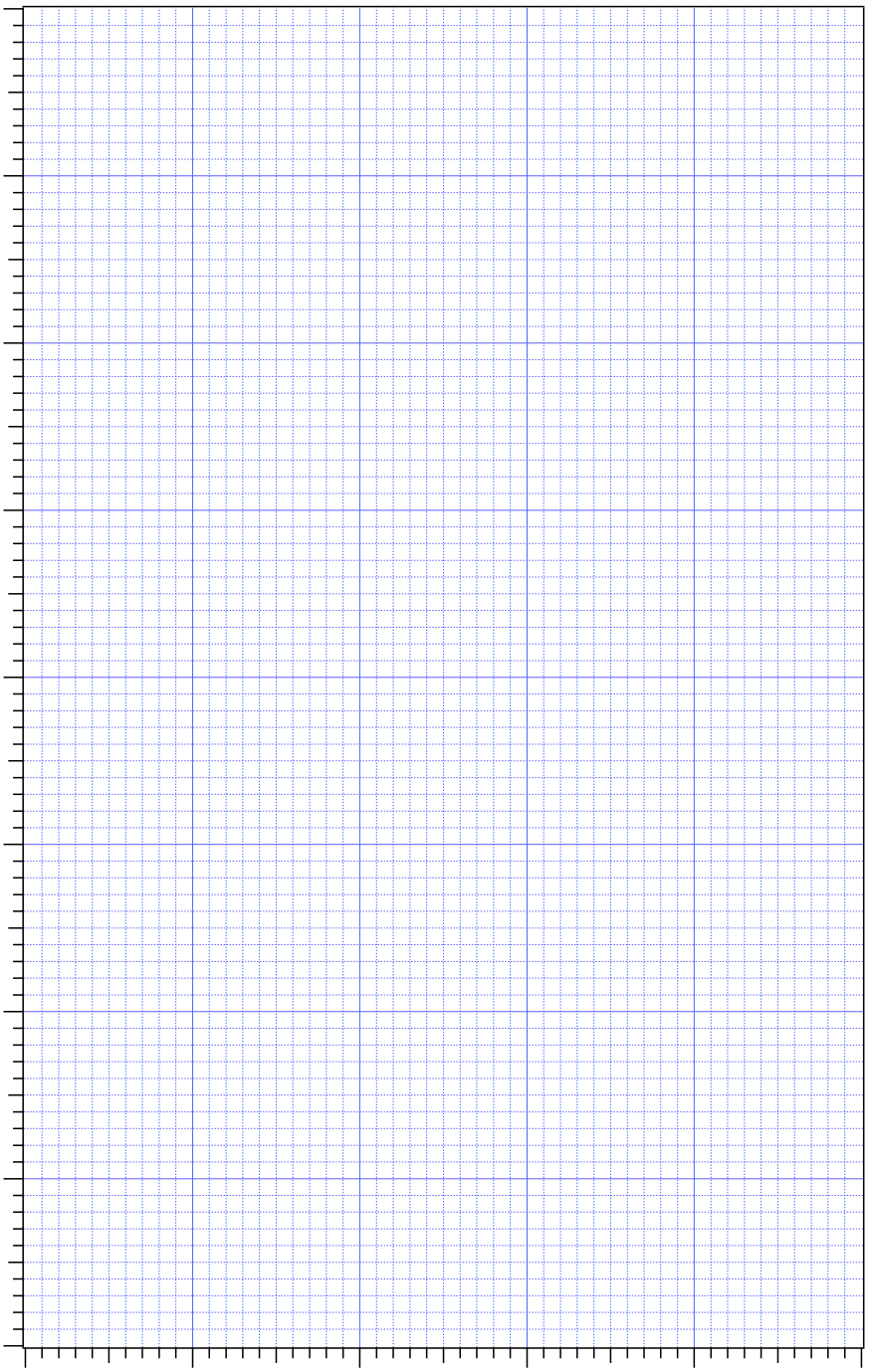

グラフ D.1b: 片対数目盛:

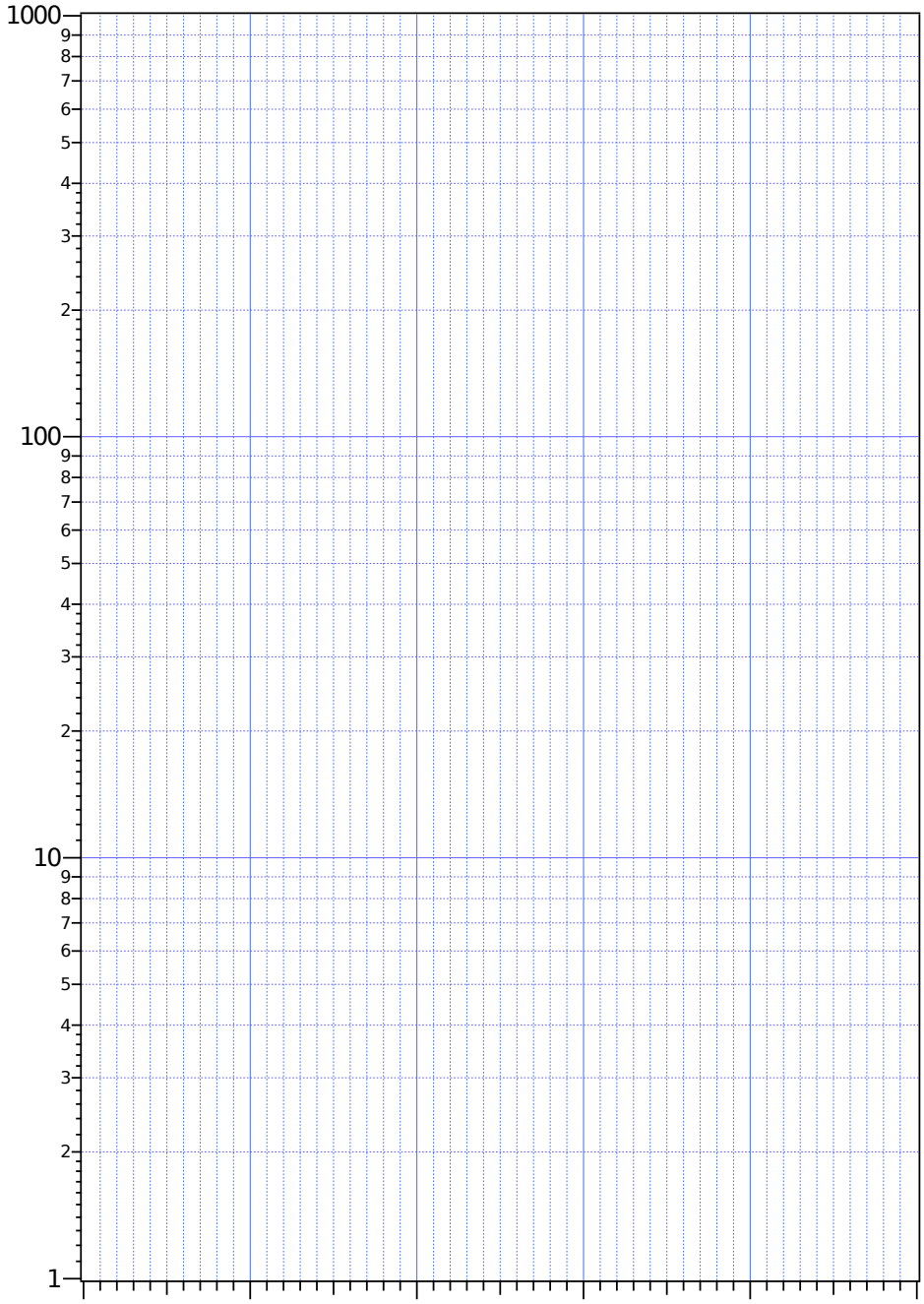

グラフ D1c: 両対数目盛:

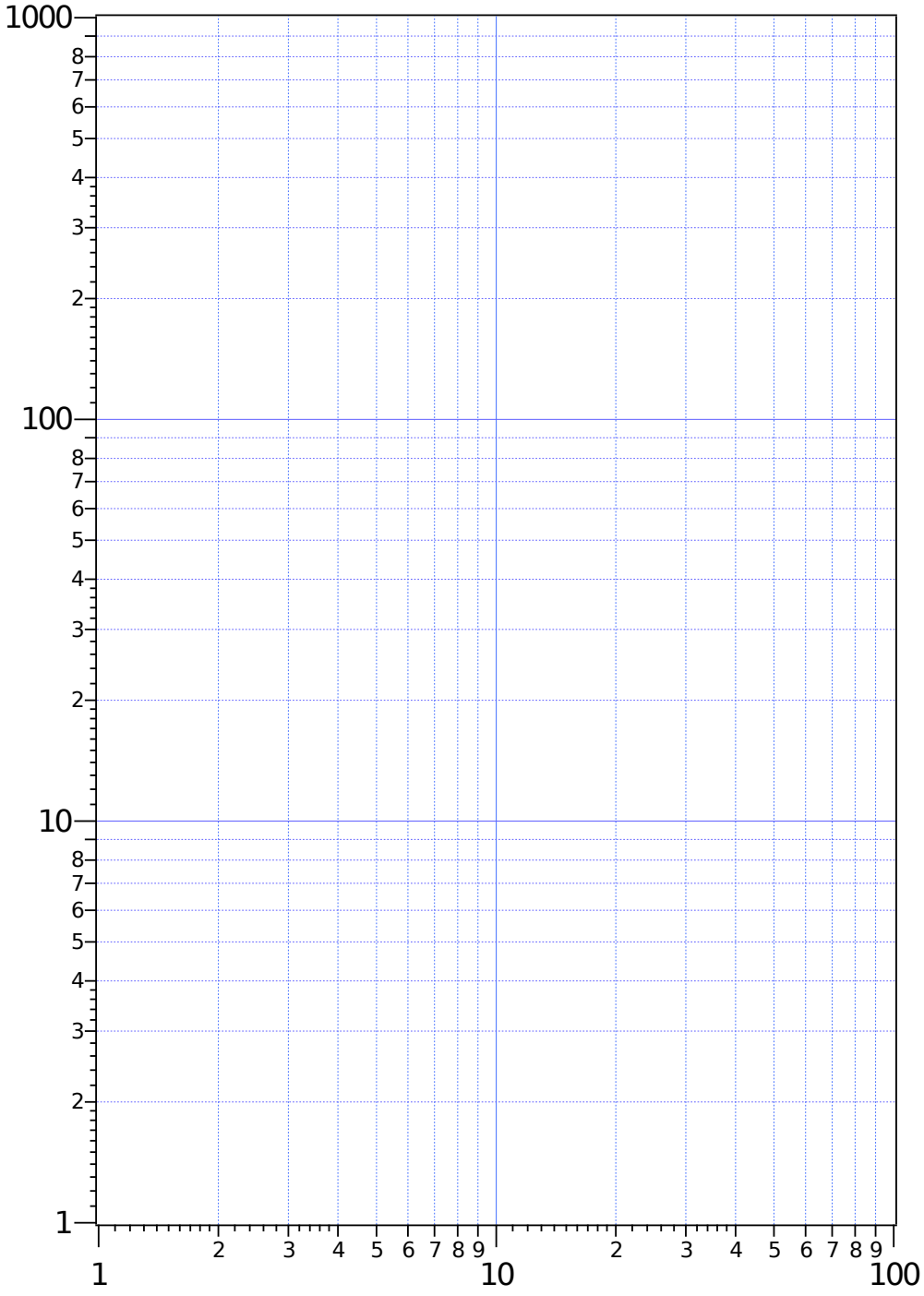

Part E. シリコンウェハと van der Pauw 法 (3.4 points)

あなたのウェハーの番号を書きなさい：

E.1 (0.4 pt)

I	V	I	V

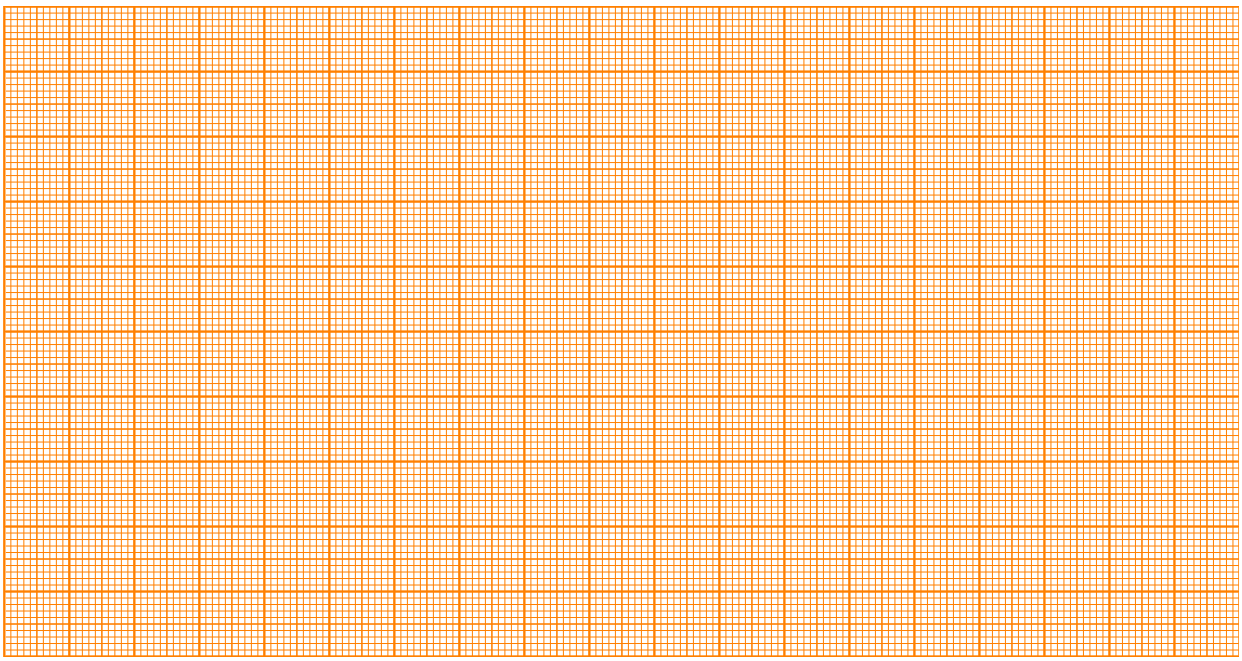

E.2 (0.4 pt)

グラフ E.2: I vs V

$R_{4PP} =$

E.3 (0.2 pt)

$w =$ $\rightarrow w/s =$ $f(w/s) =$

E.4 (0.1 pt)

$\rho_{\square}(\mathrm{4PP})$

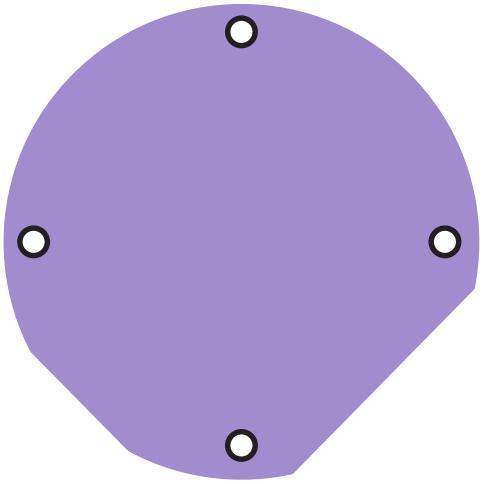

E.5 (0.6 pt)

図を描け (電流の向き):

I	V

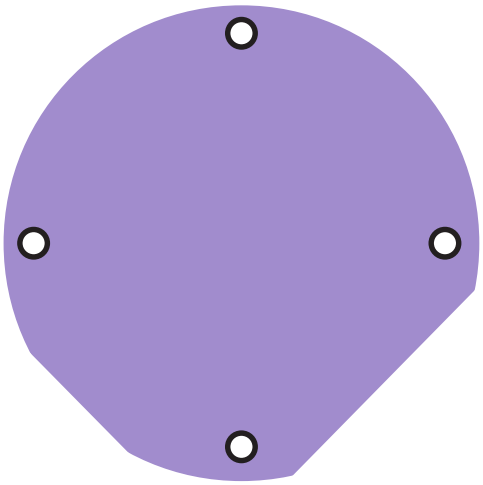

E.6 (0.6 pt)

図を描け (電流の向き):

I	V

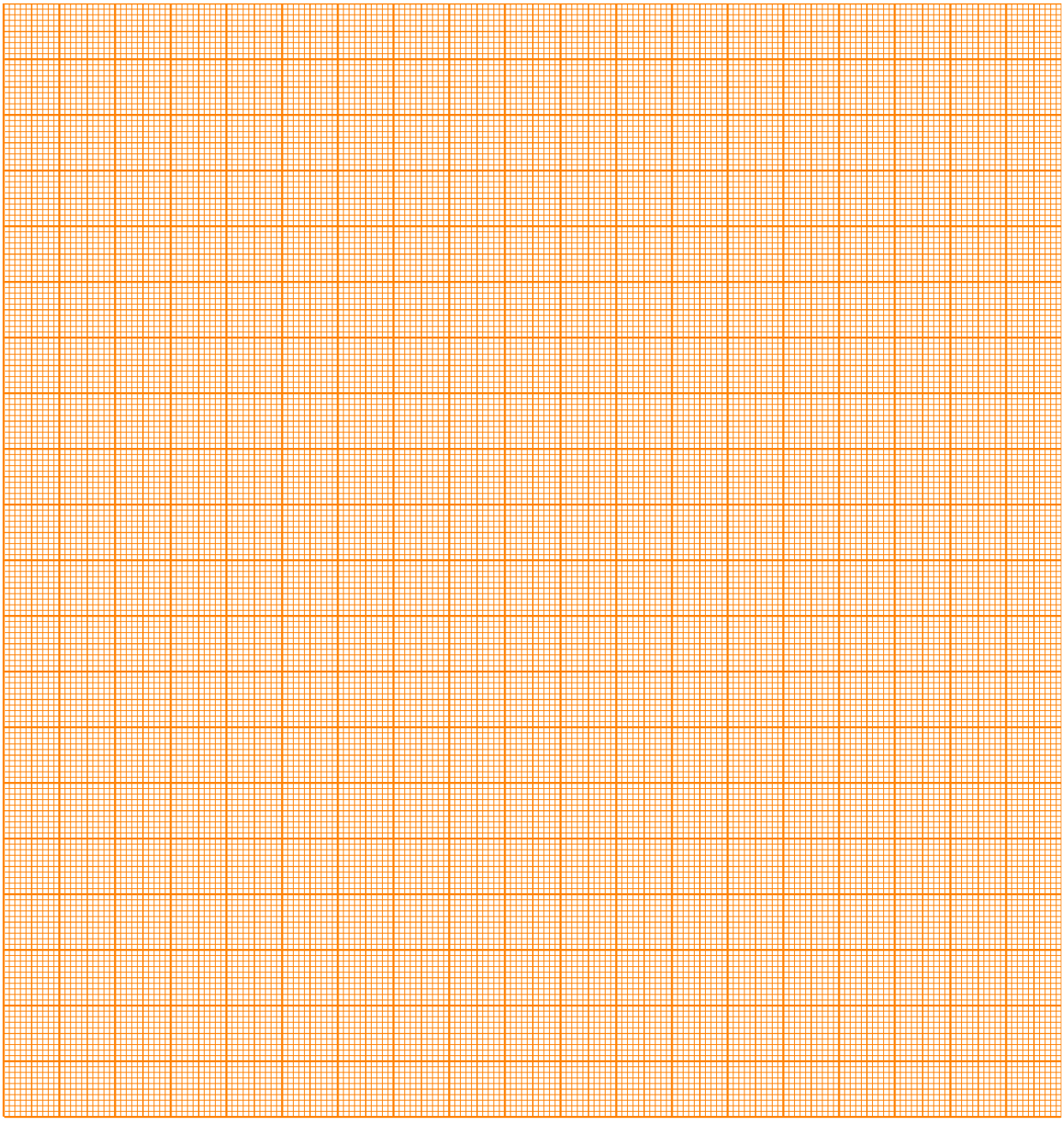

E.7 (0.5 pt)

グラフ E.7: I vs. V

$\langle R \rangle =$

E.8 (0.4 pt)
計算:

$\rho_{\square}(\mathrm{vdP}) =$

E.9 (0.1 pt)

$\frac{\Delta\rho_{\square}}{\rho_{\square}(\mathrm{vdP})} =$ $=$ $\%$

E.10 (0.1 pt)

クロム膜の抵抗率 $\rho =$