Электрическая проводимость двумерных систем (10 баллов)

Напишите цифры от 0 до 9 в следующей таблице

0	1	2	3	4	5	6	7	8	9

Часть A. Четырехточечный метод измерения сопротивления (1.2 балла)

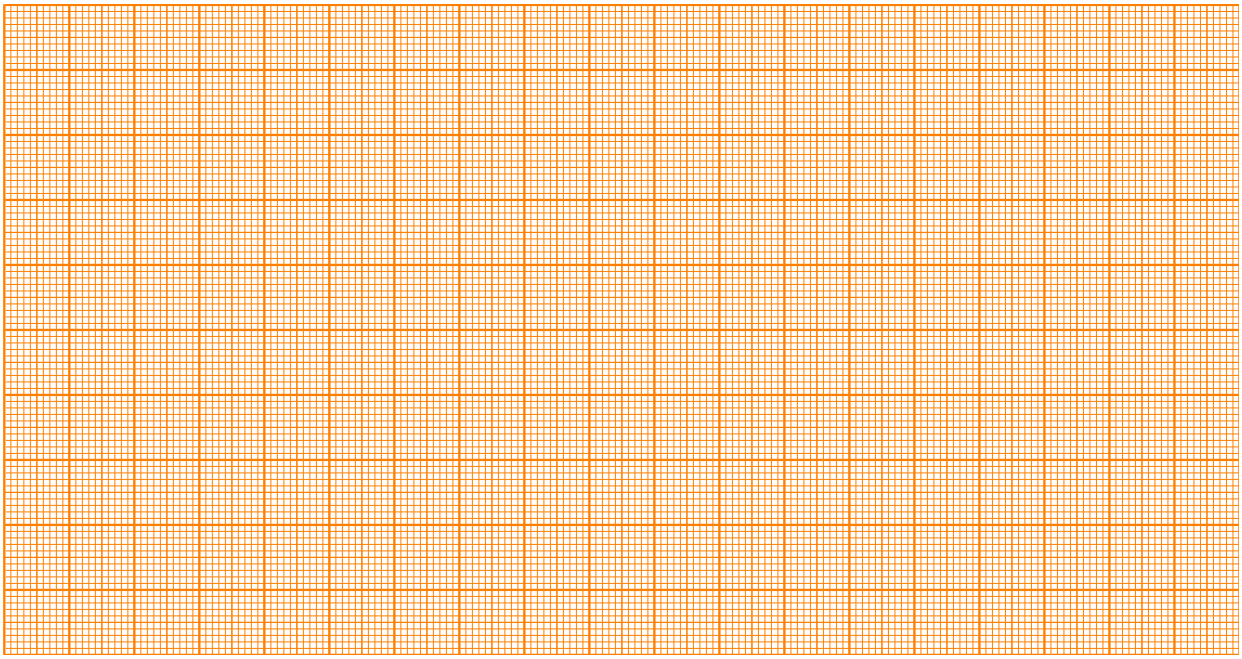

A.1 (0.6 pt)

$s =$

I	V	I	V

По этим данным постройте **график A.1**.

График A.1: $I(V)$

A.2 (0.2 pt)

$R =$

A.3 (0.4 pt)

$\Delta R =$

Часть B. Плоскостное удельное сопротивление (0.3 балла)

B.1 (0.3 pt)

$\rho_{\square} \equiv \rho_{\infty} =$

Часть C. Измерения образцов разных размеров (3.2 балла)

C.1 (3 pt)

$s =$

$\rho_\infty =$

Пустые колонки можно использовать для промежуточных рассчетов.

w/s						$\hat{R}$

C.2 (0.2 pt)
Приведите значения в **таблице C.1**.

Часть D. Геометрическая поправка (1.9 балла)

D.1 (1.0 pt)
По своим данным постройте график на **одной из** следующих миллиметровых бумаг: линейной (график D.1a), полулогарифмической (график D.1b) или логарифмической (график D.1c).

D.2 (0.9 pt)

$a =$

$b =$

График D.1a: линейный масштаб

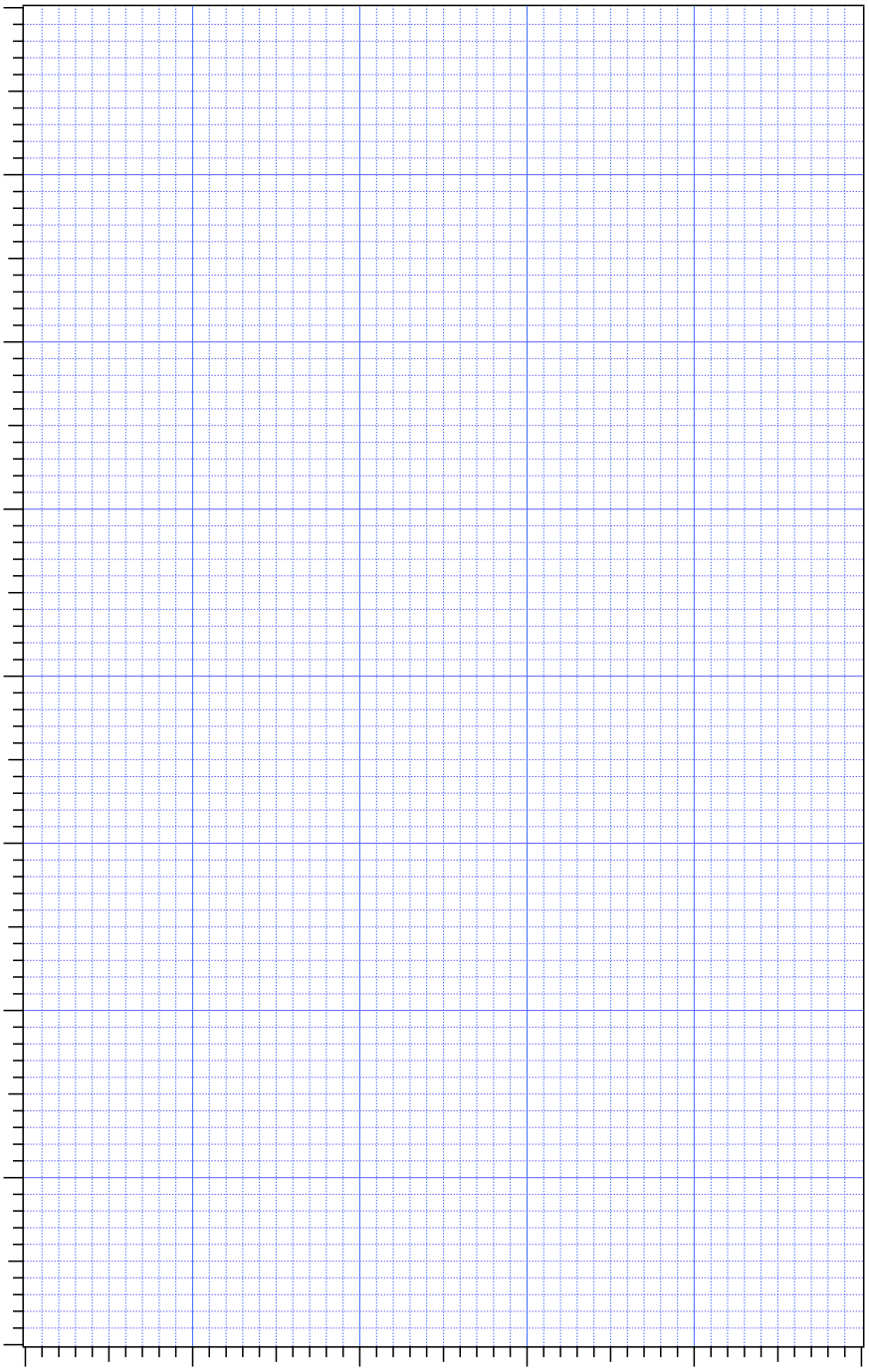

График D.1b: полулогарифмический масштаб

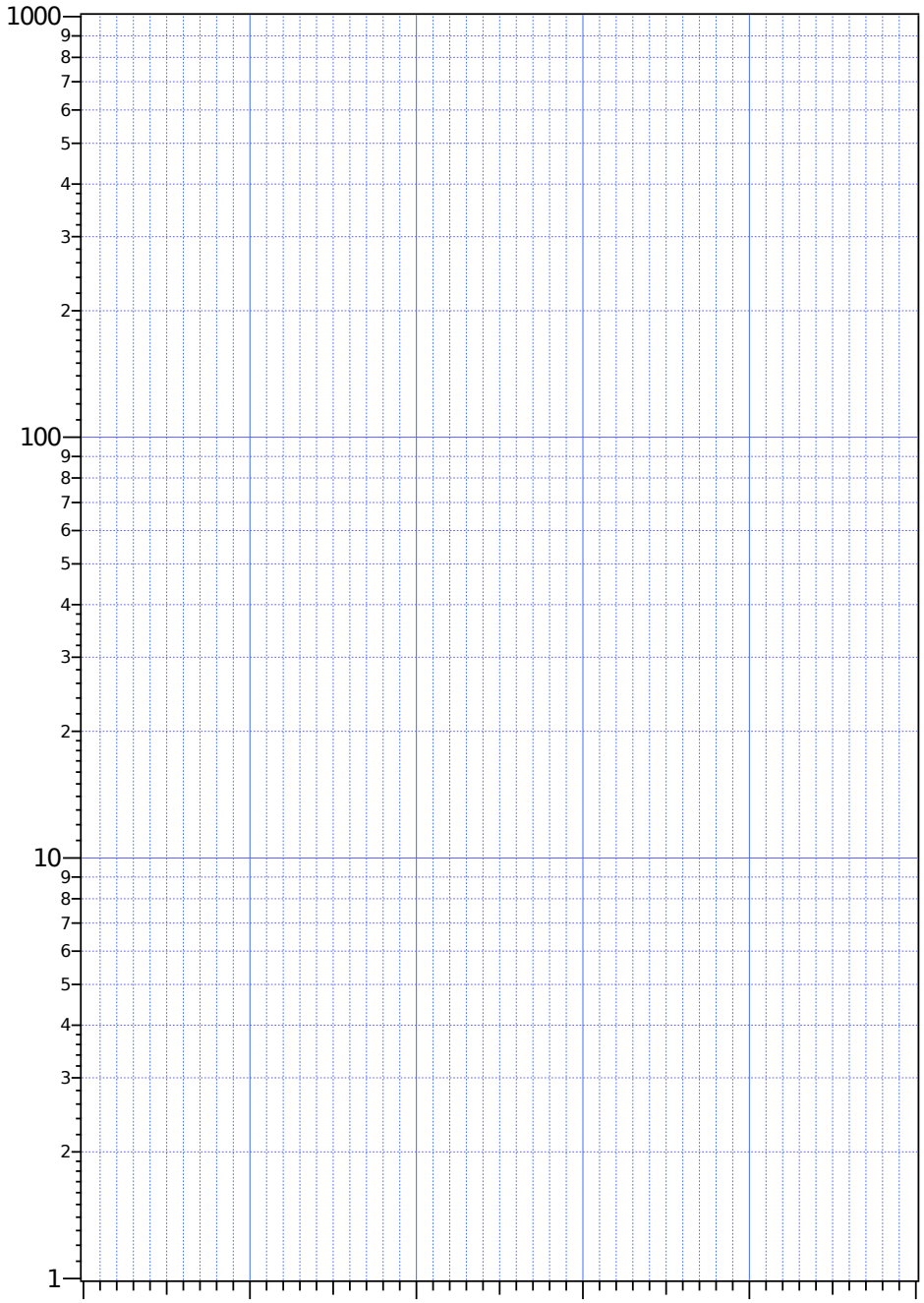

График D.1c: логарифмический масштаб

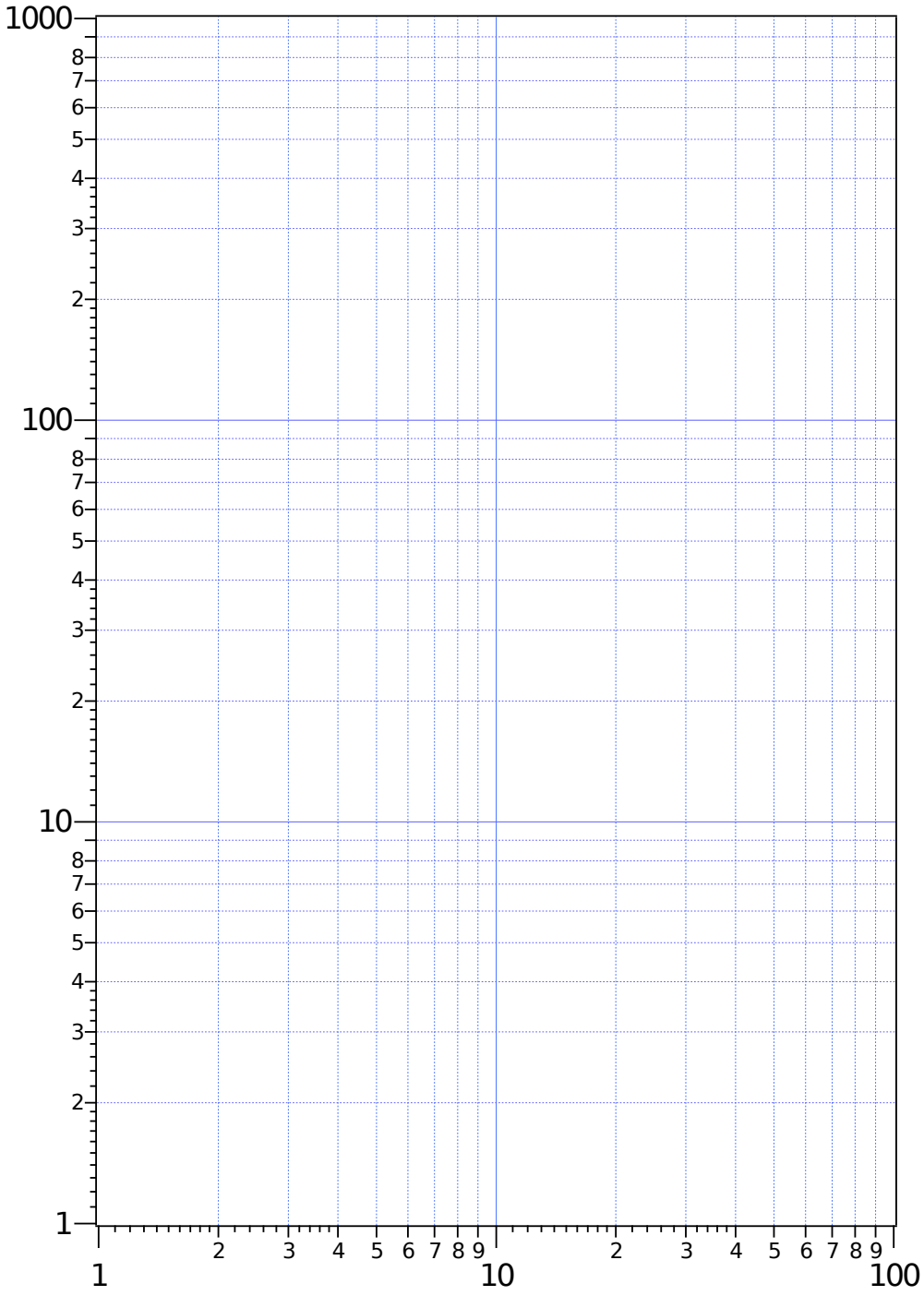

Часть E. Кремниевая пластина и метод Ван дер Пау (3.4 балла)

Укажите здесь номер своей пластины:

E.1 (0.4 pt)

I	V	I	V

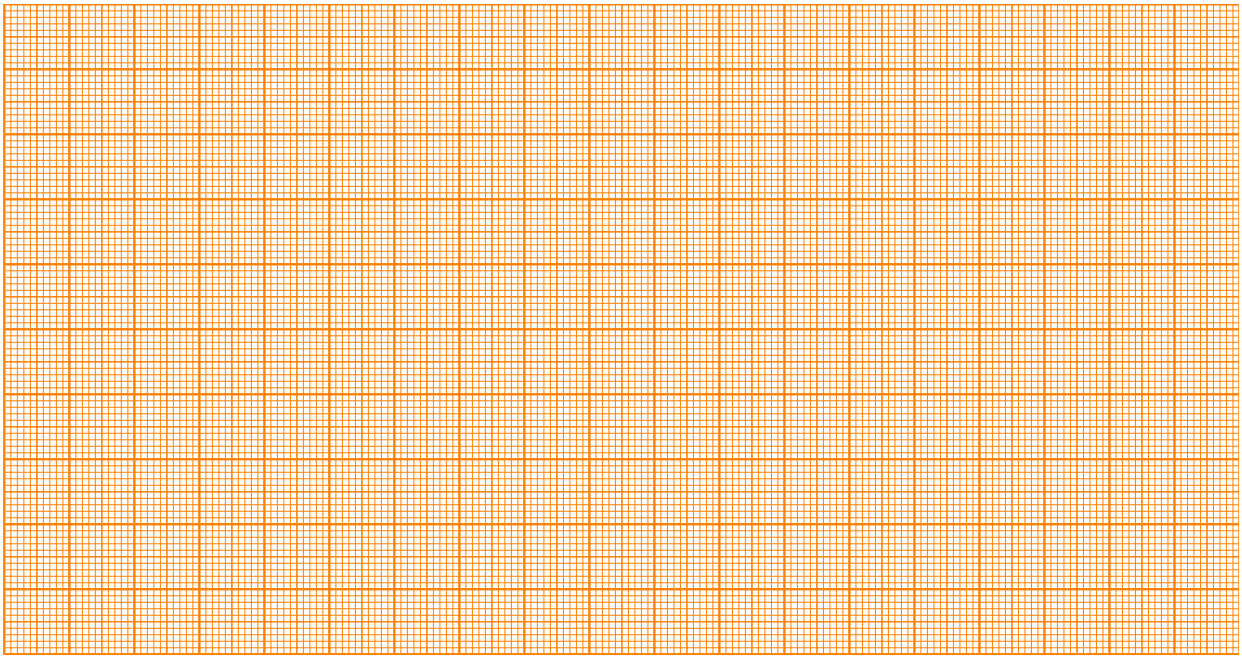

E.2 (0.4 pt)
График E.2: $I(V)$

$R_{4PP} =$

E.3 (0.2 pt)

$w =$ $\rightarrow w/s =$ $f(w/s) =$

E.4 (0.1 pt)

$\rho_{\square}(\mathrm{4PP})$

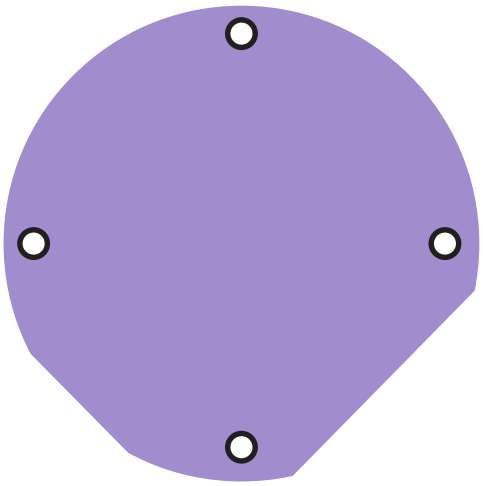

E.5 (0.6 pt)

Схема относительного положения токоприводящих контактов и среза

I	V

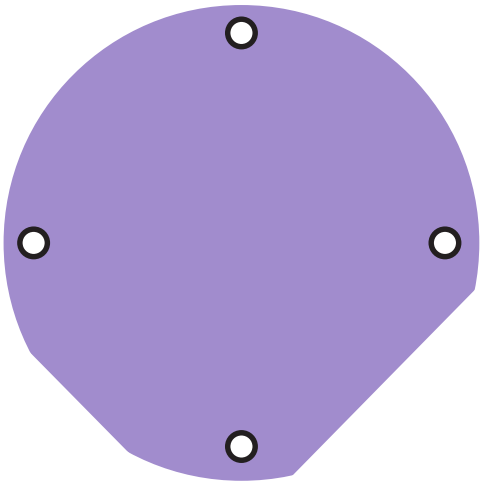

E.6 (0.6 pt)

Схема относительного положения токоприводящих контактов и среза

I	V

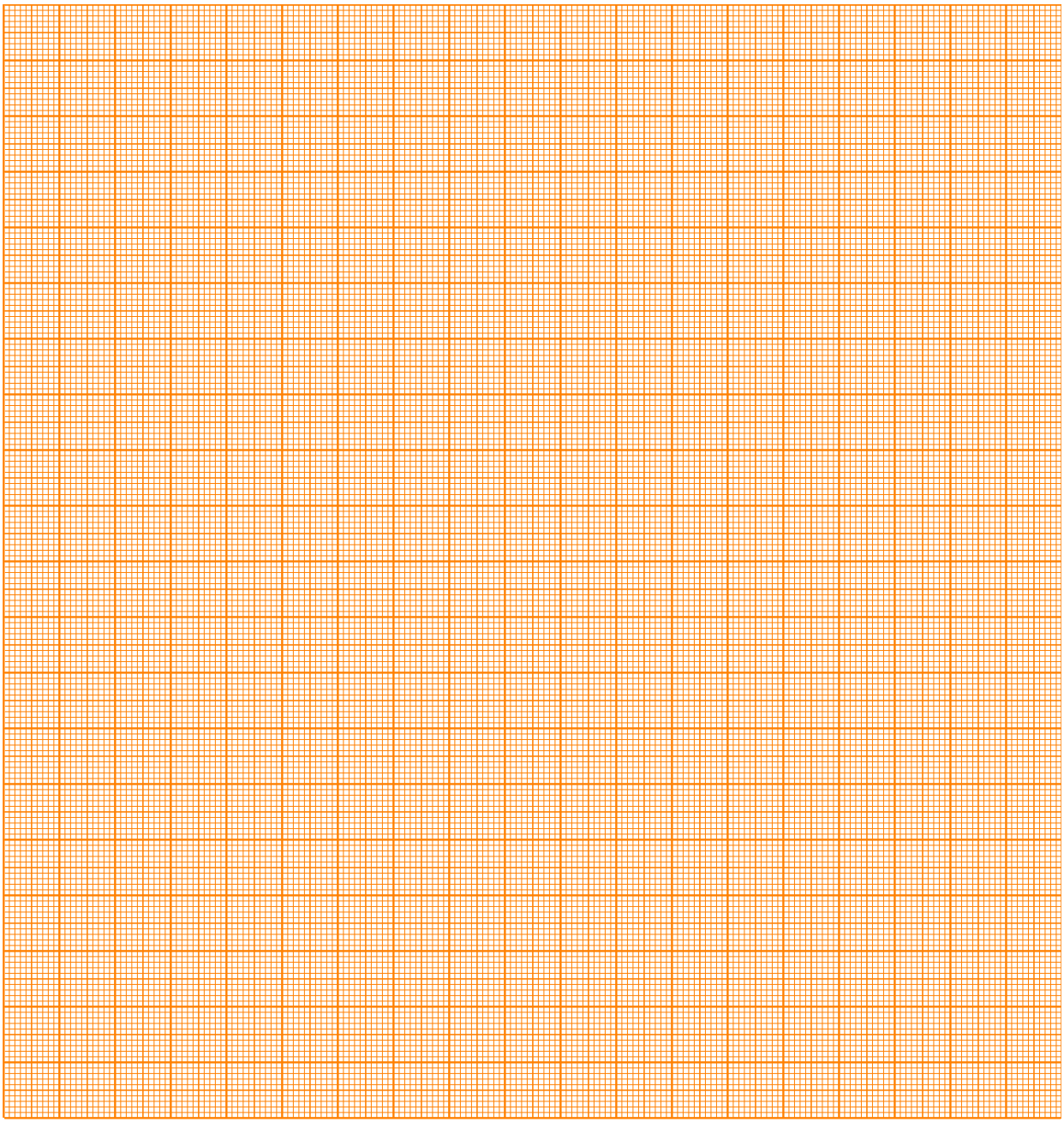

E.7 (0.5 pt)
График E.7: $I(V)$

$\langle R \rangle =$

E.8 (0.4 pt)
Расчеты:

$\rho_{\square}(\mathrm{vdP}) =$

E.9 (0.1 pt)

$\frac{\Delta\rho_{\square}}{\rho_{\square}(\mathrm{vdP})} =$ $=$ $\%$

E.10 (0.1 pt)

Удельное сопротивление хрома $\rho =$