# მოხტუნავე მარცვლები (10 ქულა)

## ნაწილი A. აღგზნების კრიტიკული ამპლიტუდა (3.3 ქულა)

**A.1** (1.2 pt)

| $A_D$ | $N_1$ | $N_2$ | | | |
|---|---|---|---|---|---|
| | | | | | |
| | | | | | |
| | | | | | |
| | | | | | |
| | | | | | |
| | | | | | |
| | | | | | |
| | | | | | |
| | | | | | |
| | | | | | |
| | | | | | |
| | | | | | |
| | | | | | |
| | | | | | |
| | | | | | |
| | | | | | |
| | | | | | |
| | | | | | |
| | | | | | |
| | | | | | |
| | | | | | |
| | | | | | |
| | | | | | |
| | | | | | |
| | | | | | |
| | | | | | |

**A.2** (1.1 pt)
**Graph A.2**: $N_1, N_2$ -ის დამოკიდებულება $A_D$-ზე

**A.3** (1.0 pt)

$A_{D,\ \mathrm{crit.}} =$

## ნაწილი B. ყალიბრება (3.2 ქულა)

**B.1** (0.5 pt)
დახაზეთ დანადგარის სქემატური სურათი :

**B.2** (0.8 pt)

| | | | |
|---|---|---|---|
| | | | |
| | | | |
| | | | |
| | | | |
| | | | |
| | | | |
| | | | |
| | | | |
| | | | |
| | | | |
| | | | |
| | | | |
| | | | |
| | | | |
| | | | |

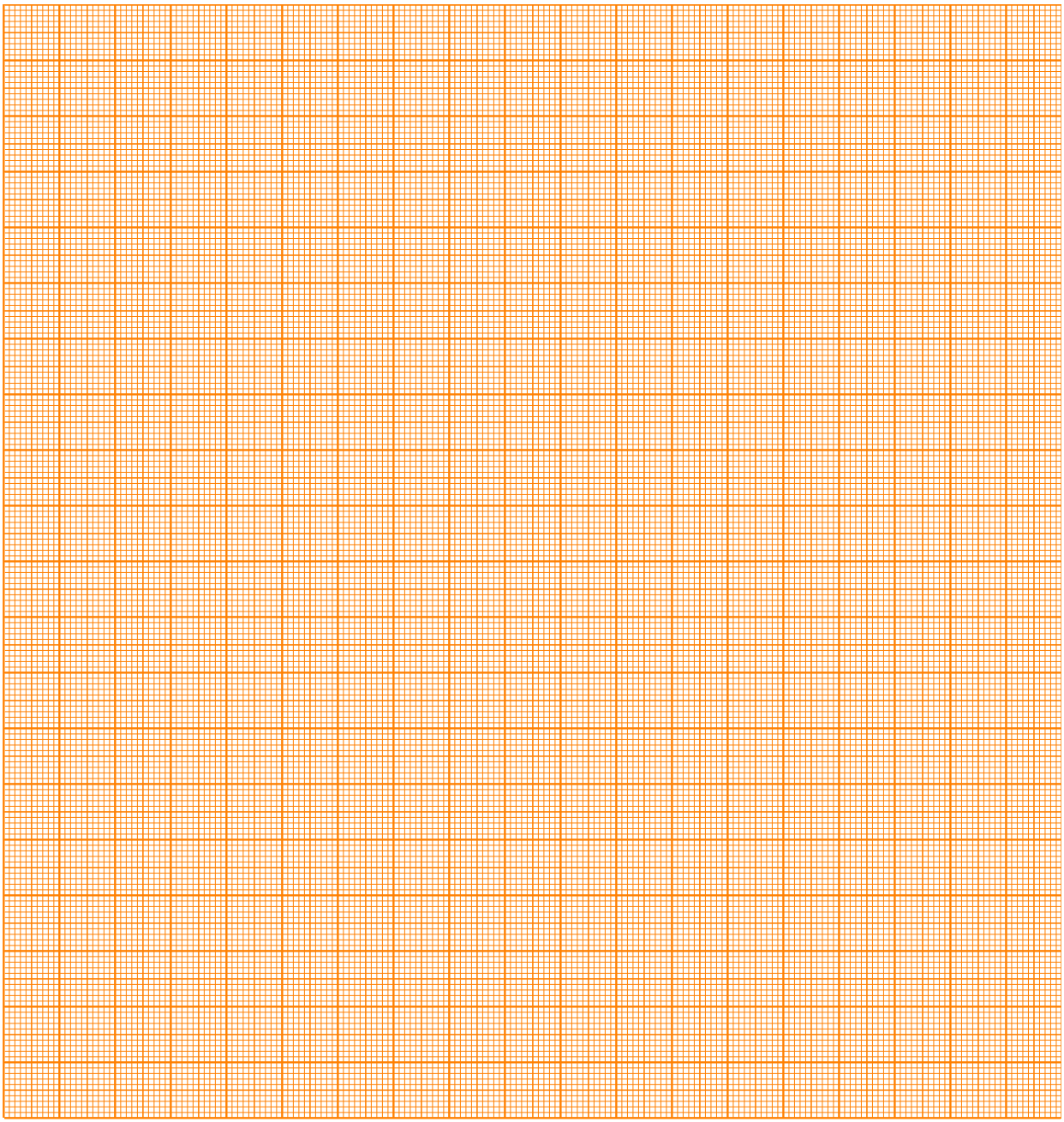

**Graph B.3:** $A$ -ს დამოკიდებულება $A_D$-ზე

**B.3** (1.0 pt)

**B.4** (0.8 pt)
ფუნქცია $A(A_D)$:

წირის პარამეტრები:

**B.5** (0.1 pt)

$A_{\text{crit.}} =$

## ნაწილი C.ხარისხის კრიტიკული მაჩვენებელი (3.5 ქულა)

**C.1** (1.1 pt)

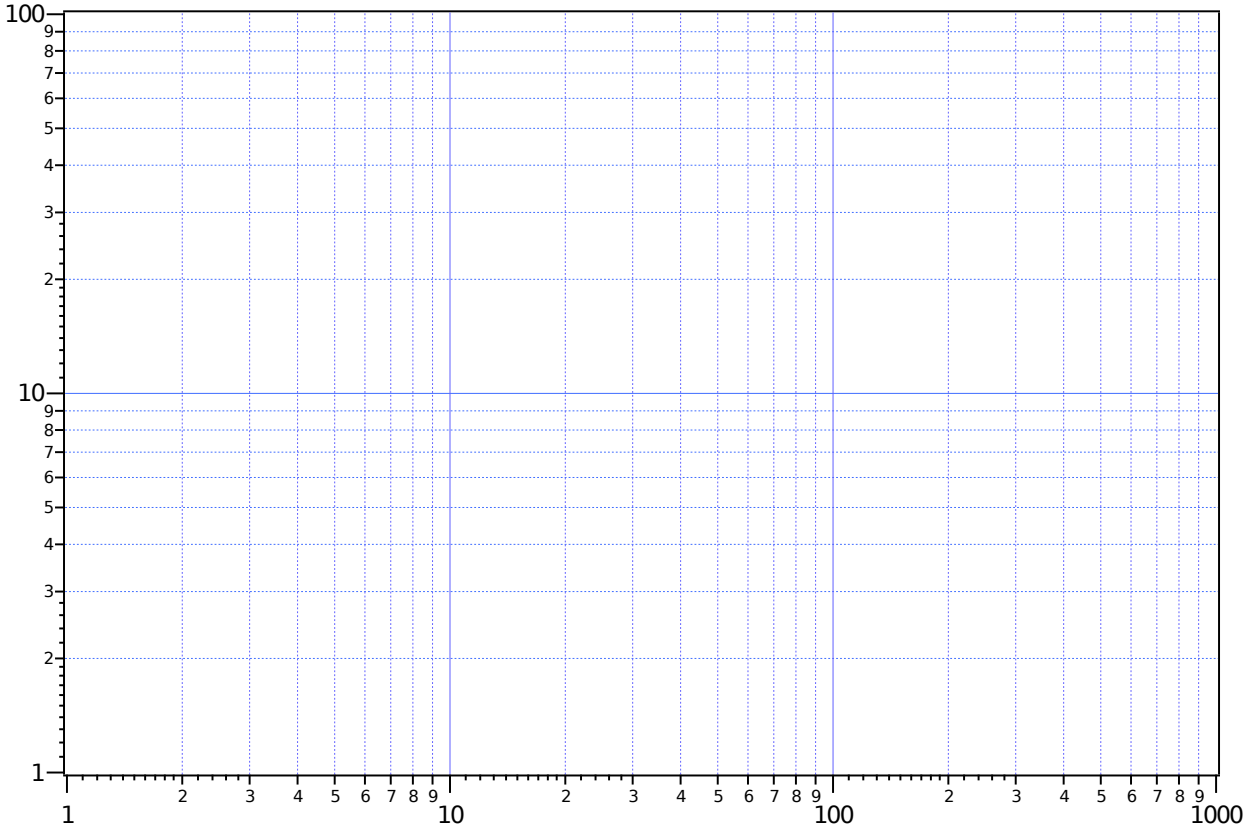

**Graph C.2a ორმაგი ლოგარითმული სკალიანი ფურცელი**

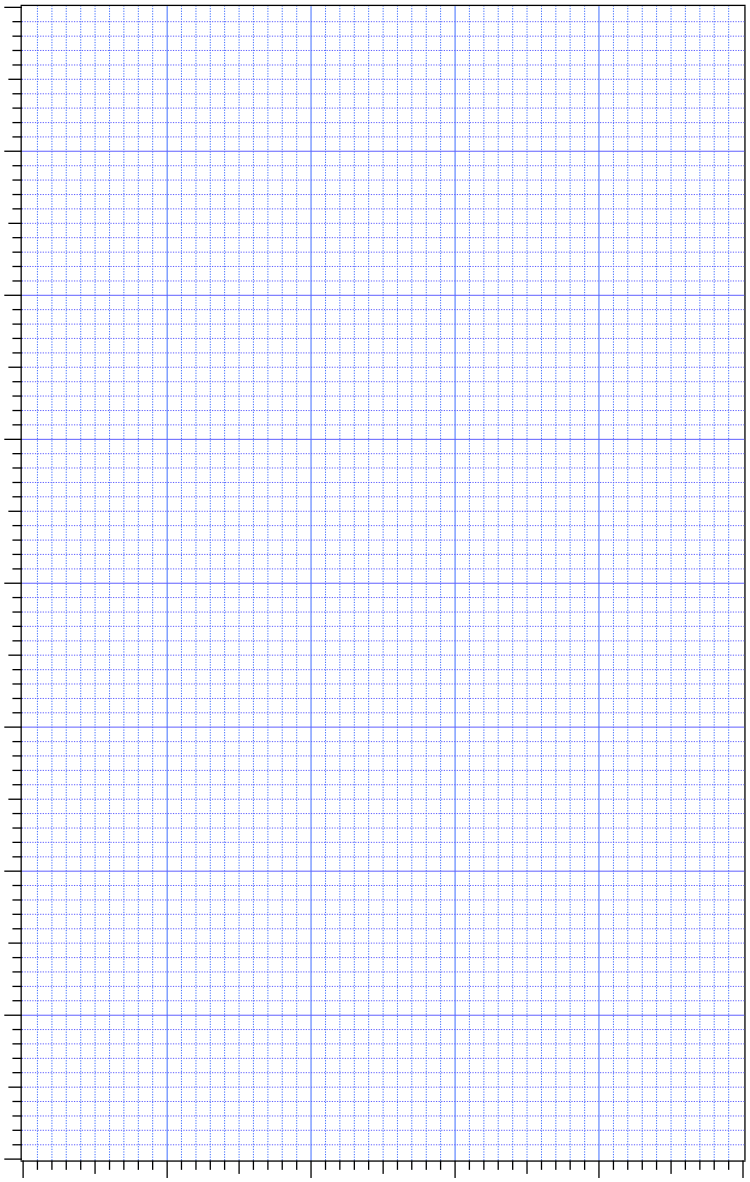

**Graph C.2b წრფივსკალიანი ფურცელი**

**C.2** (1.0 pt)
დახაზეთ $\frac{N_1-N_2}{N_1+N_2}$ ის დამოკიდებულება $|A^2 - A_c^2|$ -ზე **Graph C.2a** სა და **Graph C.2b**.-ზე

**C.3** (1.4 pt)
$b =$

$\Delta b =$